# 算数（ぼうグラフの1目もり）

1目もりが表している大きさと、ぼうグラフが表している大きさを答えよう！

①
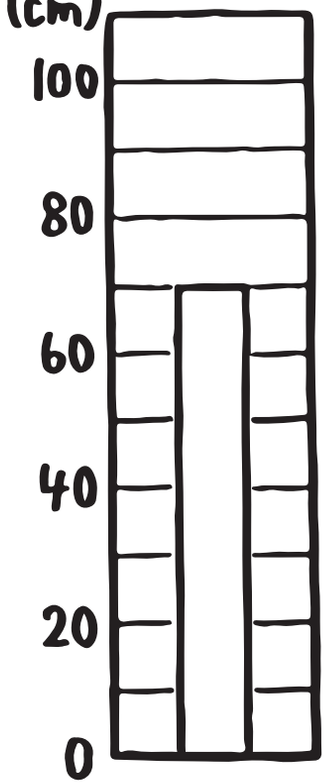


①→　　ぼ→

②
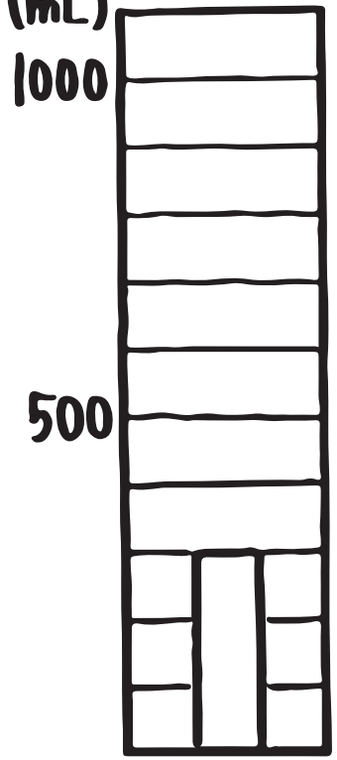


①→　　ぼ→

③
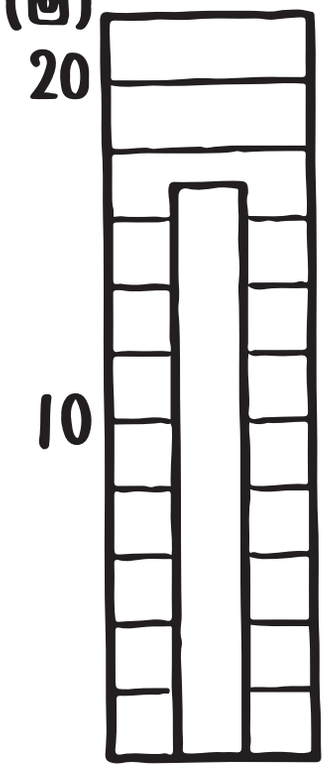


①→　　ぼ→

ぼうグラフの1目もりを
知りたいときは
2か10をチェック!!

© 葉一「とある男が授業をしてみた」https://19ch.tv